Übung 12 – Wiederholung/Zusatzübung

Inhalte:

- Mendelscher Erbgang
- Grundlegende Experimente der Molekulargenetik
- Transposons
- Methoden

1. Sie haben drei runde, gelbe Erbsen (A, B und C). Aus jeder der drei Erbsen entwickelt sich eine Pflanze. Alle drei Pflanzen wurden mit einer Pflanze gekreuzt, die aus einer grünen, schrumpligen Erbse stammt. Exakt 100 Nachkommen der jeweiligen Kreuzung ergaben folgende Phänotypenklassen:

A:	51 gelb, rund
	49 grün, rund
B:	100 gelb, rund
C:	24 gelb, rund
	26 gelb, schrumplig
	25 grün, rund
	25 grün, schrumplig

Was waren die Genotypen von A, B und C? Leiten sie dazu Dominanzverhältnisse ab.

A: 51 gelb, rund
49 grün, rund
B: 100 gelb, rund
C: 24 gelb, rund
26 gelb, schrumplig
25 grün, rund
25 grün, schrumplig

A, B und C alle mit derselben Pflanze gekreuzt
→ Unterschiede in der Nachkommenschaft gehen auf Unterschiede in den Genotypen von A, B und C zurück!

gelb, rund x grün, schrumplig

↓

Nachkommen

Dominanz?

GGRR **ggrr**

B: gelb, rund x grün, schrumplig

dominant **rezessiv**

→ alle Kreuzungen sind Testkreuzungen zur hom. rezessiven Linie

alle gelb, rund → gelb und rund müssen **dominant** sein

A: 51 gelb, rund
49 grün, rund
B: 100 gelb, rund
C: 24 gelb, rund
26 gelb, schrumplig
25 grün, rund
25 grün, schrumplig

A: GgRR x ggrr

↓

½ GgRr : ½ ggRr

GgRR **ggrr**

A: gelb, rund x grün, schrumplig

↓

½ gelb, rund : ½ grün, rund

Gg x gg → ½ Gg : ½ gg → ½ gelb : ½ grün

RR x rr → Rr → alle rund

A: 51 gelb, rund
49 grün, rund

B: 100 gelb, rund

C: 24 gelb, rund
26 gelb, schrumplig
25 grün, rund
25 grün, schrumplig

50 gelb : 50 grün → 1 : 1

49 rund : 51 schrumplig → 1 : 1

→ Beide Gene müssen in C heterozygot vorliegen!

GgRr **ggrr**

C: gelb, rund x grün, schrumplig

↓

¼ gelb, rund : ¼ gelb, schrumplig : ¼ grün rund : ¼ grün schrumplig

2. <u>Erläutern Sie die Experimente von Griffith, Avery, Hershey und Chase. Welche grundsätzlichen Erkenntnisse wurden dadurch gewonnen?</u>

Kenntnisstand über DNA und Gene um 1920
→ ca. 30 Jahre vor Auflösung der DNA Struktur durch Watson und Crick 1953:

- Gene (die Mendelschen Erbfaktoren) wurden mit bestimmten Merkmalen assoziiert → aber ihre physikalische Natur war unbekannt
- Gene sind auf den Chromosomen
- Chromosomen bestehen aus $\underbrace{\text{DNA und Protein}}_{\textbf{Gene aus DNA oder Protein?}}$

Warum bestand viele Jahre eine solche Zurückhaltung die Rolle der DNA in der Vererbung anzuerkennen?

- chemisch gesehen ist DNA eher eine simple Struktur
- genetisches Material muss die Fähigkeit besitzen für spezifische Informationen zu codieren und diese Informationen präzise zu replizieren
- wie sollte ein solch einfaches Molekül so komplexe Funktionen erfüllen?

Frederick Griffith (1928):

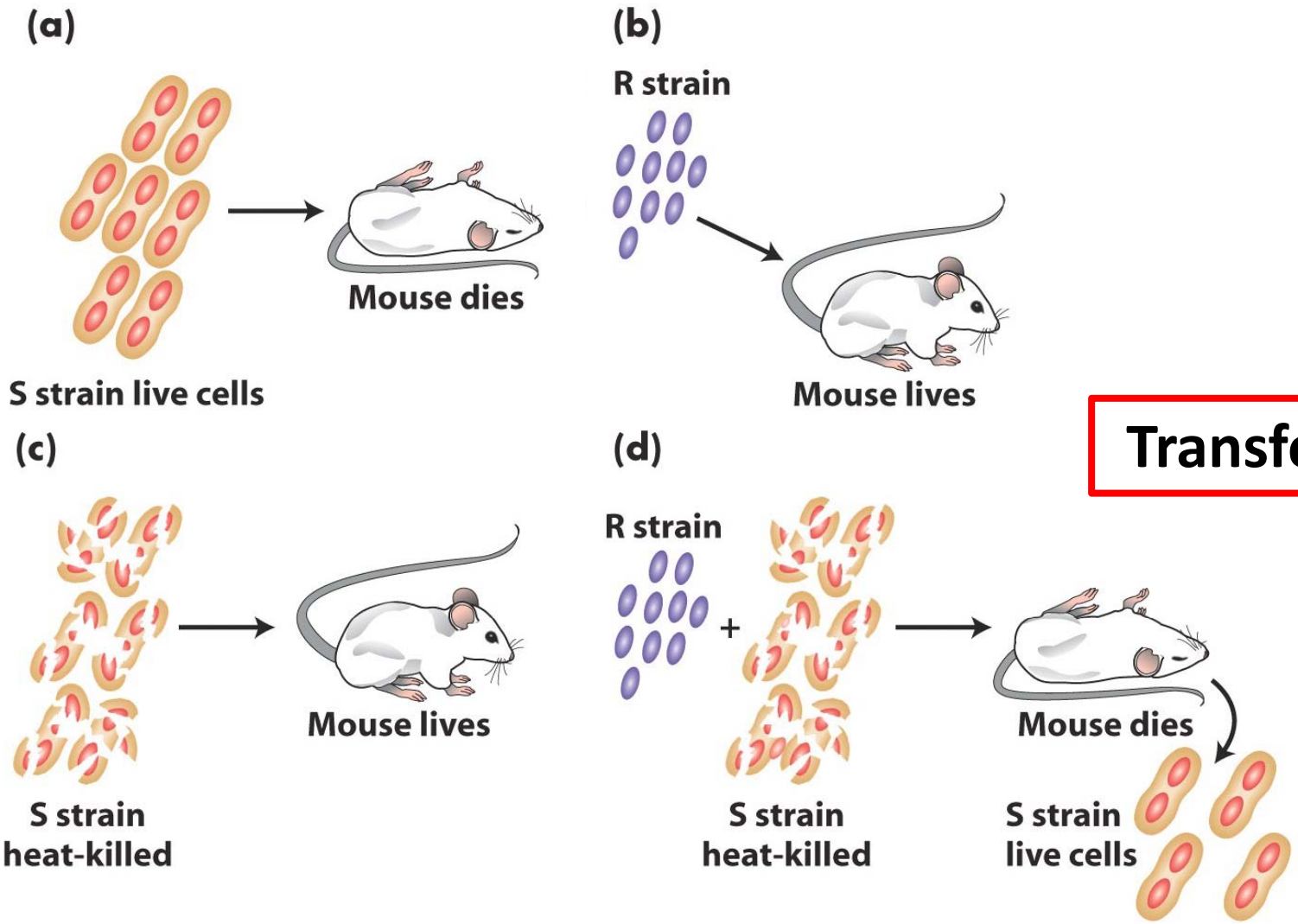

Streptococcus pneumoniae → Lungenentzündung (lethal bei Mäusen)

S-Stamm: glatte Kolonien durch Polysaccharidhülle → virulent

R-Stamm: rauhe Kolonien → keine Polysaccharidhülle → avirulent

Transformation

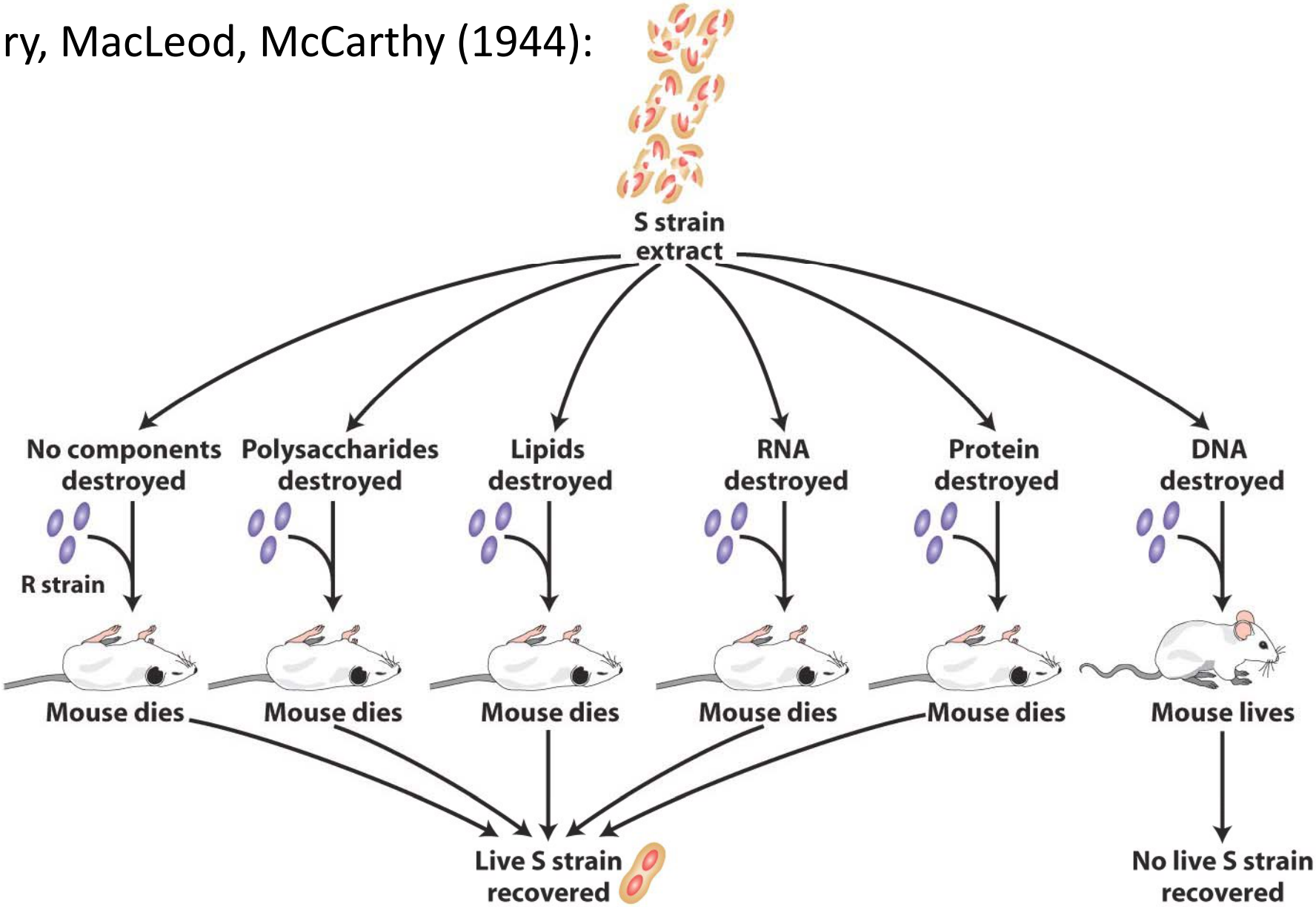

Avery, MacLeod, McCarthy (1944):

`The Transforming Principle´ → DNA ist wahrscheinlich Träger der Gene!

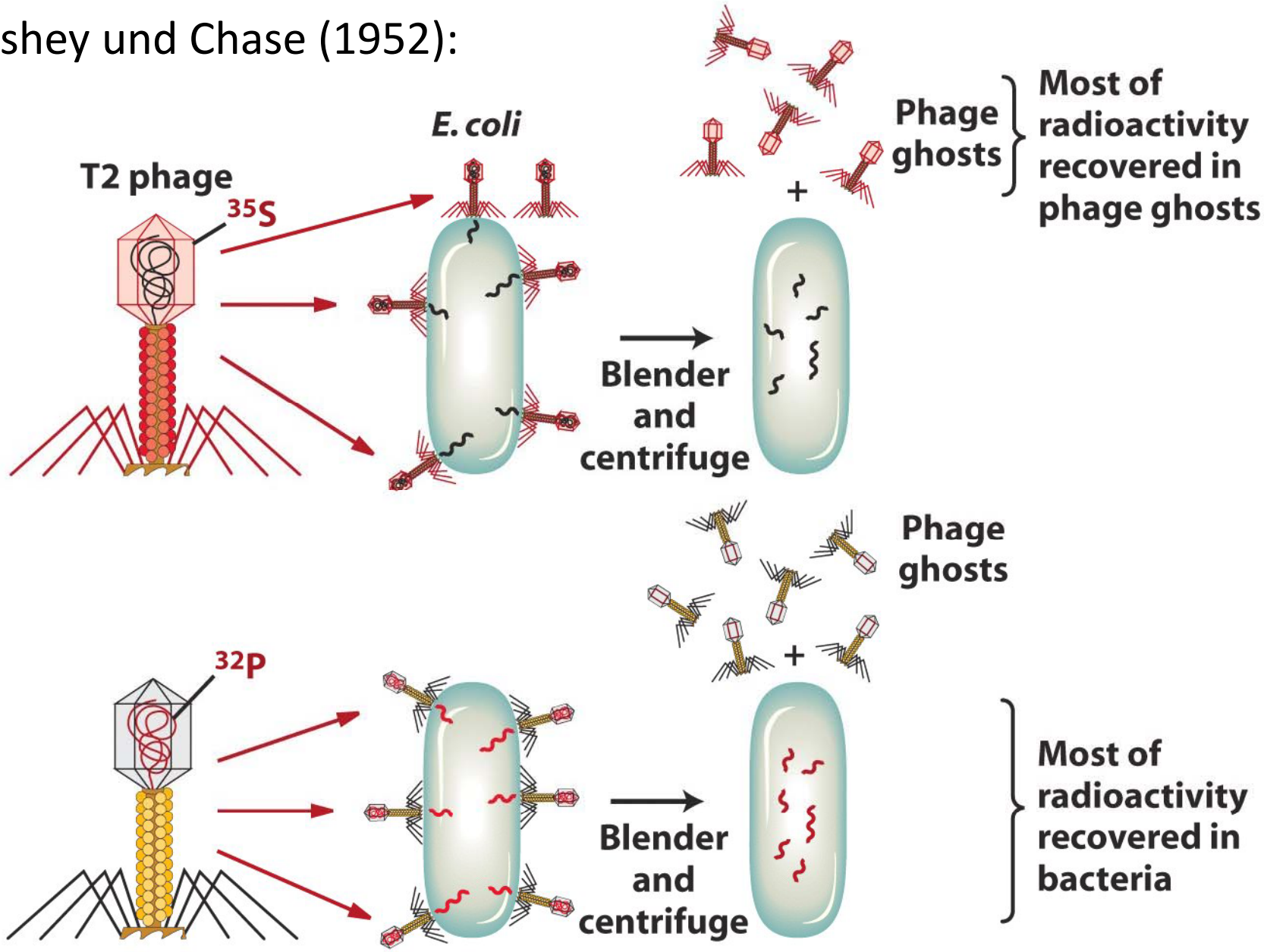

Hershey und Chase (1952):

→ DNA ist Träger des Erbmaterials/der Gene!

3. <u>Transposons:</u>

a) Definieren Sie Transposons.

b) Erklären Sie die Funktion von Transposons am Beispiel von Barbara McClintocks *Ds* Elementen in Mais.

c) Was ist der Unterschied zwischen DNA Transposons und Retrotransposons?

d) Was für eine Funktion haben ‚Insertion Sequences' (IS-Elemente) in Prokaryoten?

Definition:

Ein **Transposon** (*umgangssprachlich*: **springendes Gen**) ist ein DNA-Abschnitt bestimmter Länge im Genom. Es umfasst ein oder mehrere Gene und hat die Möglichkeit seinen Ort im Genom zu verändern (Transposition).

Percentage of genome consisting of interspersed repeats derived from transposable elements

Organism	Percentage of Genome
Plant (*Arabidopsis thaliana*)	10.5
Worm (*Caenorhabditis elegans*)	6.5
Fly (*Drosophila melanogaster*)	3.1
Human (*Homo sapiens*)	44.4

3. <u>Transposons:</u>

a) Definieren Sie Transposons.

b) Erklären Sie die Funktion von Transposons am Beispiel von Barbara McClintocks *Ds* Elementen in Mais.

c) Was ist der Unterschied zwischen DNA Transposons und Retrotransposons?

d) Was für eine Funktion haben ‚Insertion Sequences' (IS-Elemente) in Prokaryoten?

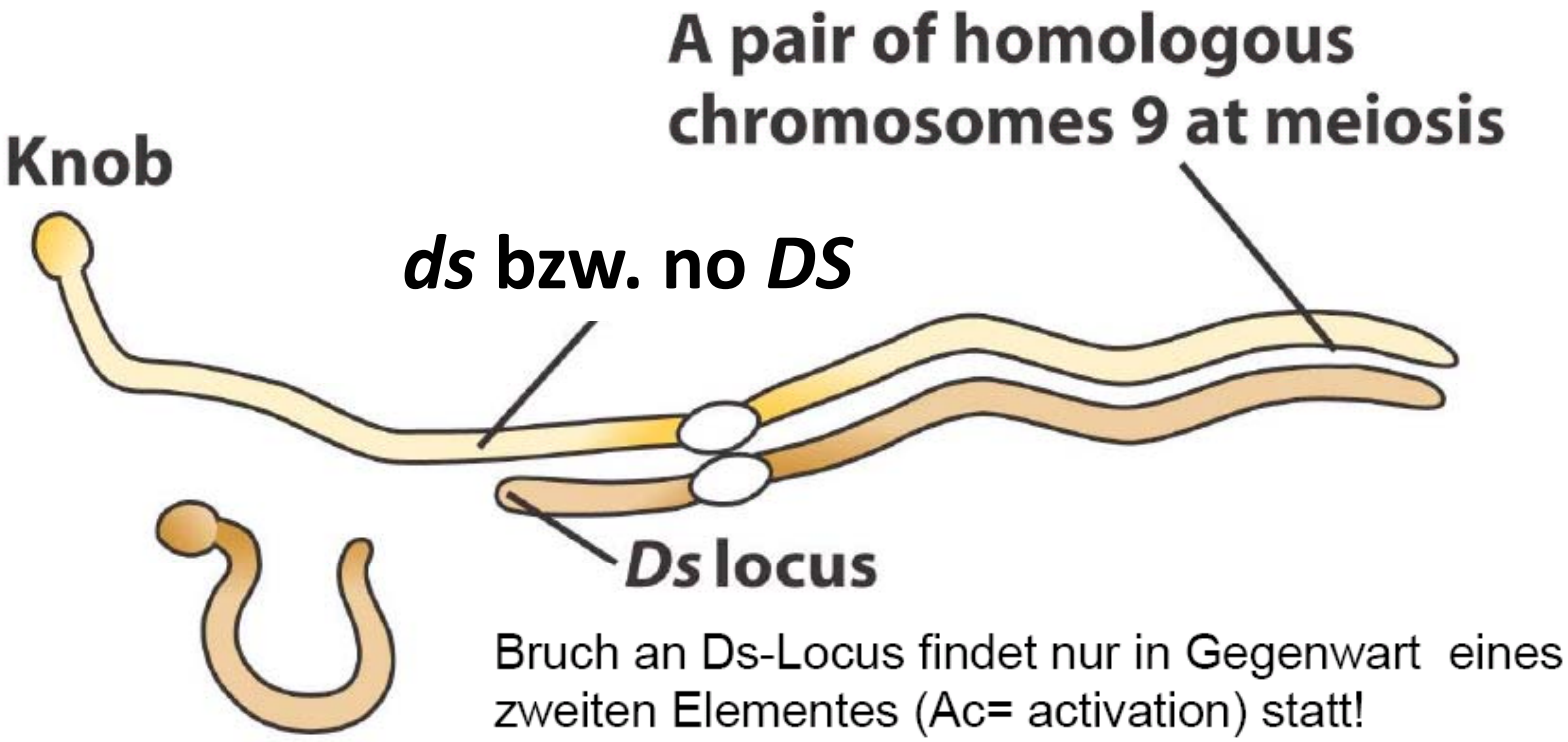

B. McClintock: in einer Mais-Linie häufig Chromosomenbrüche im Chromosom 9. Bruchpunkt: „dissociator" (Ds)

Bruch an Ds-Locus findet nur in Gegenwart eines zweiten Elementes (Ac= activation) statt!

Phänotypen Körnerpigmentierung (C Gen):

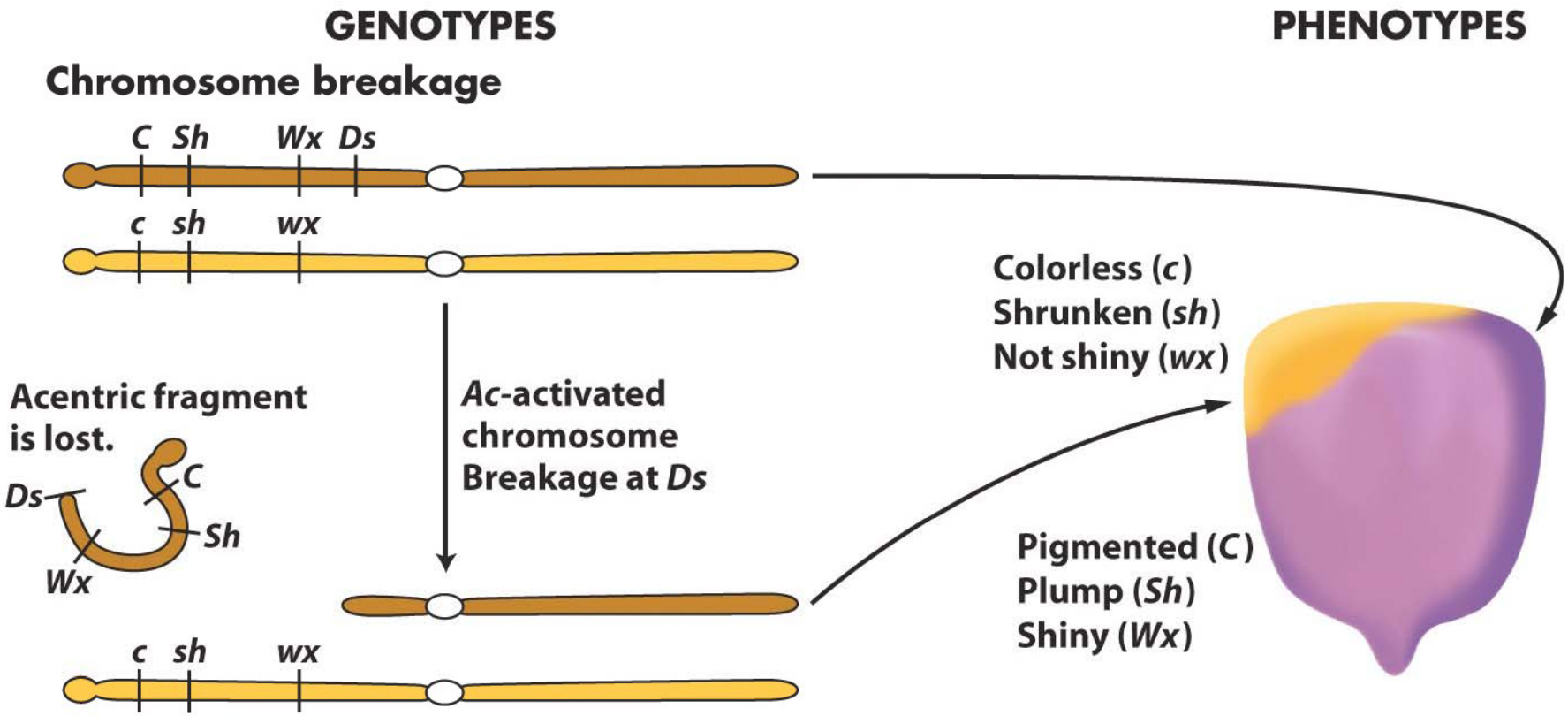

Seltene Phänotypen:

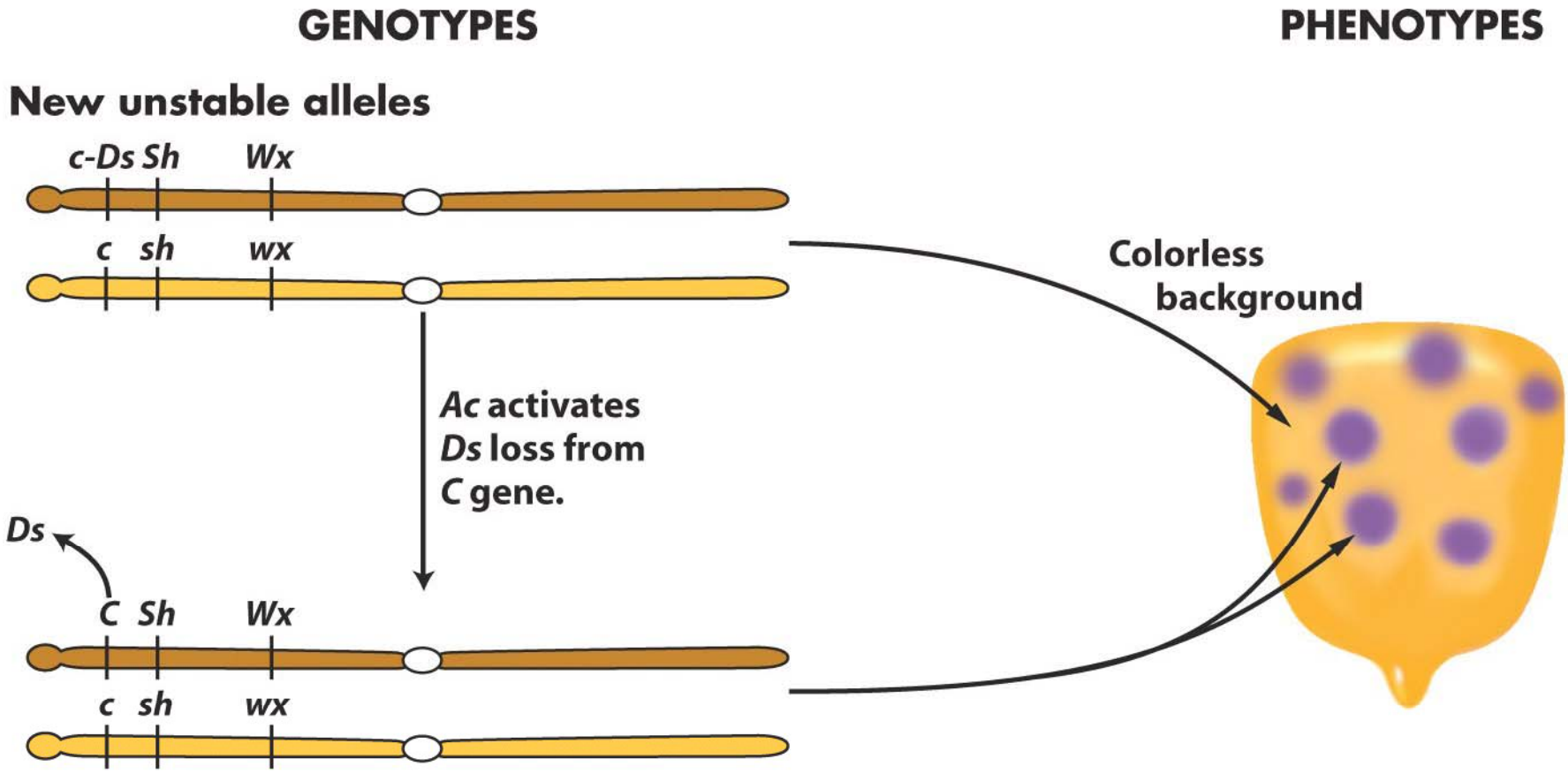

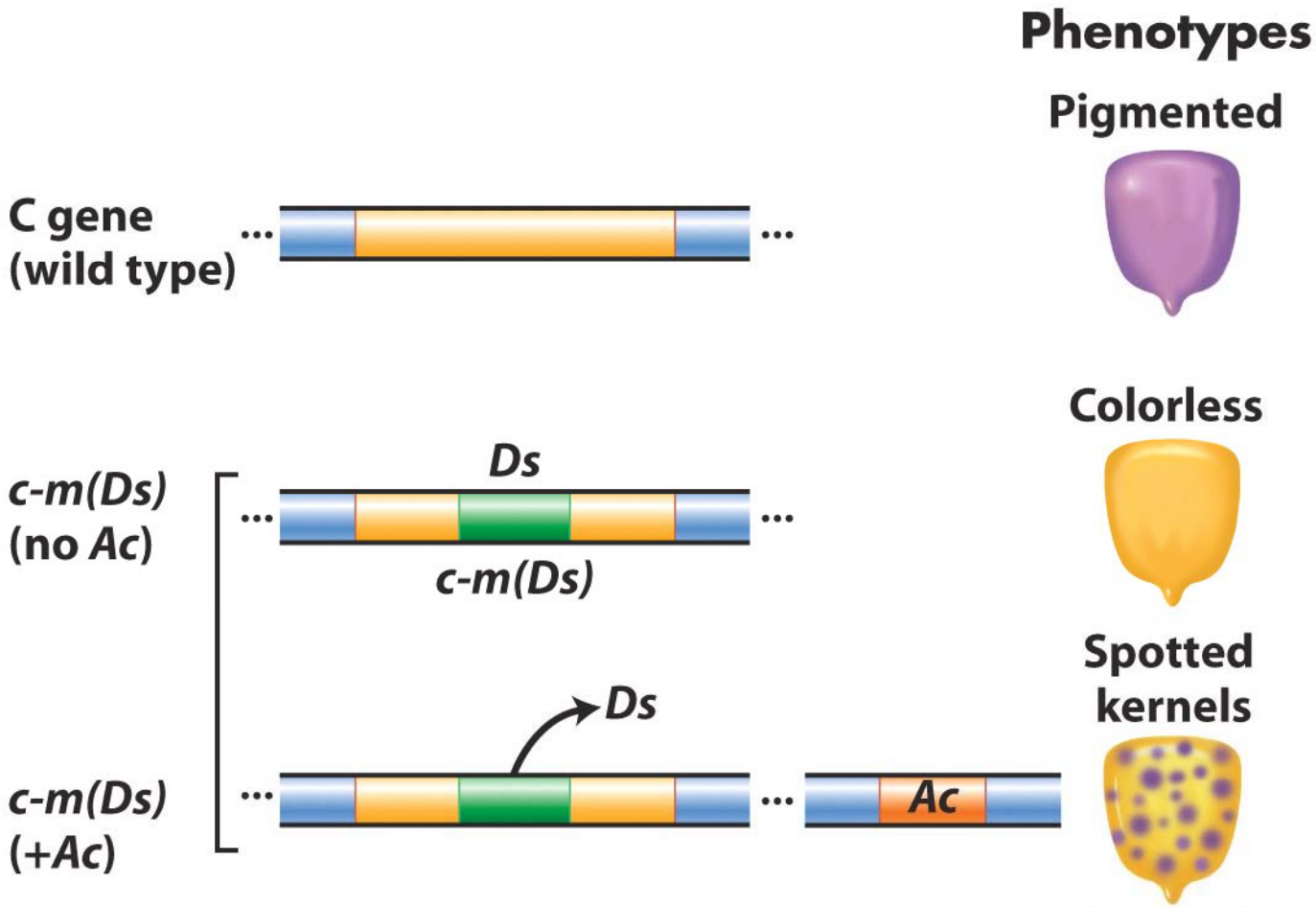
Phenotypes
Pigmented
C gene
(wild type)
Colorless
c-m(Ds)
(no Ac)
Ds
c-m(Ds)
Spotted
kernels
Ds
c-m(Ds)
(+Ac)
Ac

3.

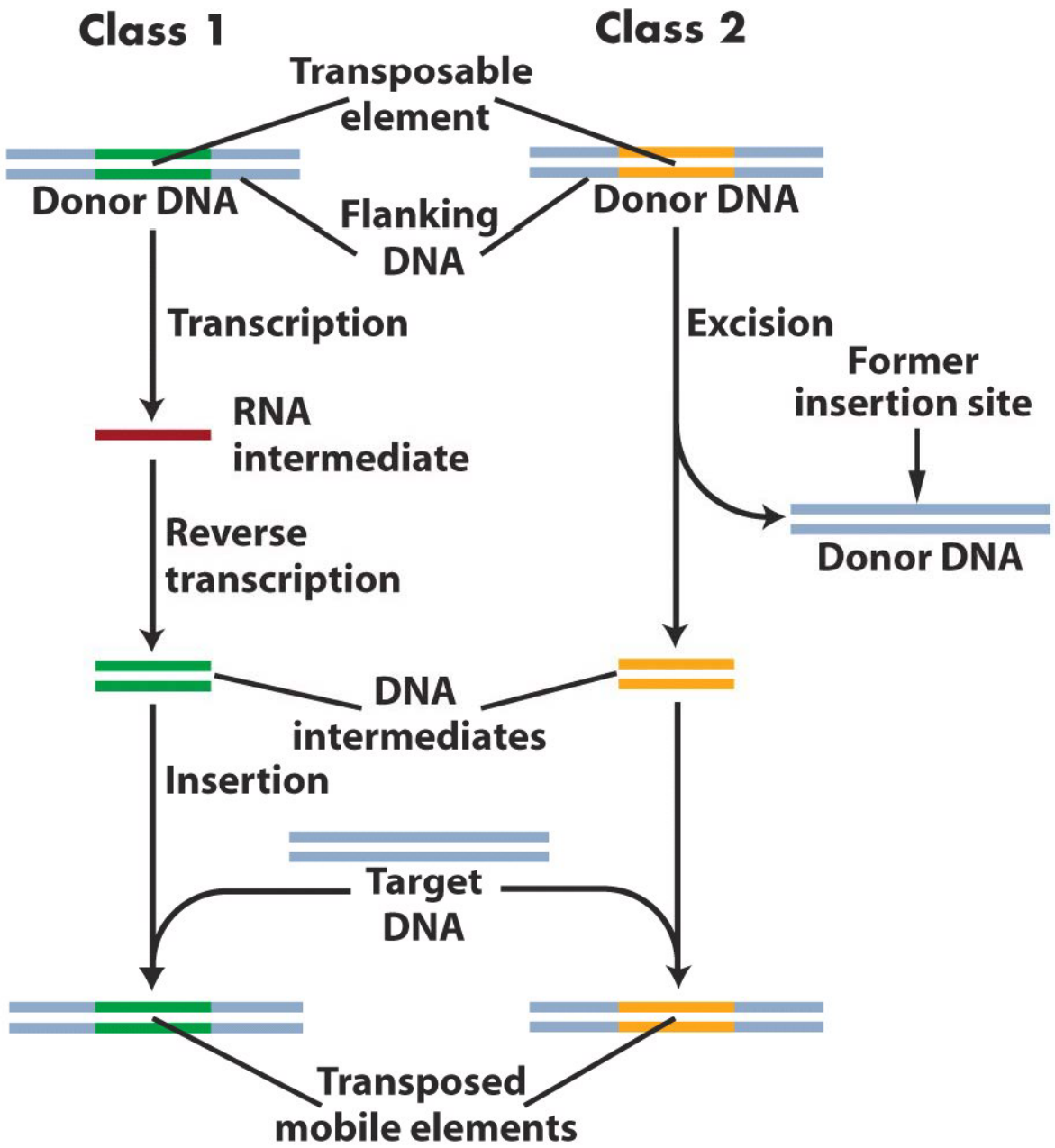

<u>Transposons:</u>

a) Definieren Sie Transposons.

b) Erklären Sie die Funktion von Transposons am Beispiel von Barbara McClintocks *Ds* Elementen in Mais.

c) Was ist der Unterschied zwischen DNA Transposons und Retrotransposons?

d) Was für eine Funktion haben ‚Insertion Sequences' (IS-Elemente) in Prokaryoten?

Definition Retrotransposons:
Transposons die über ein RNA-Intermediat mithilfe des Enzyms Reverse Transkriptase transponieren/translozieren.

Definition DNA Transposons:
Transposons deren Transposition kein RNA Intermediat involviert. Sie transponieren i.d.R. durch `cut and paste´ Mechanismen mithilfe des Enzyms Transposase.

Class 1
Class 2
Transposable element
Donor DNA
Flanking DNA
Donor DNA
Transcription
Excision
Former insertion site
RNA intermediate
Donor DNA
Reverse transcription
DNA intermediates
Insertion
Target DNA
Transposed mobile elements

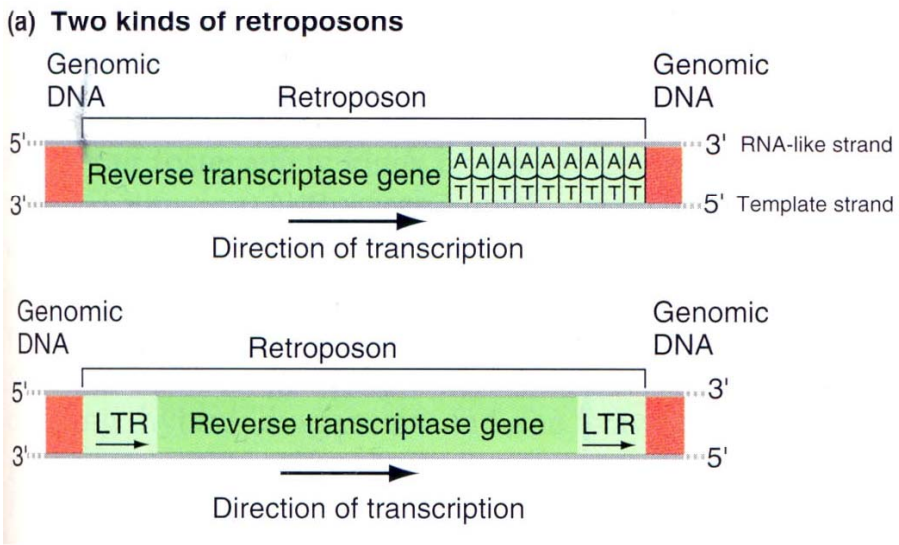

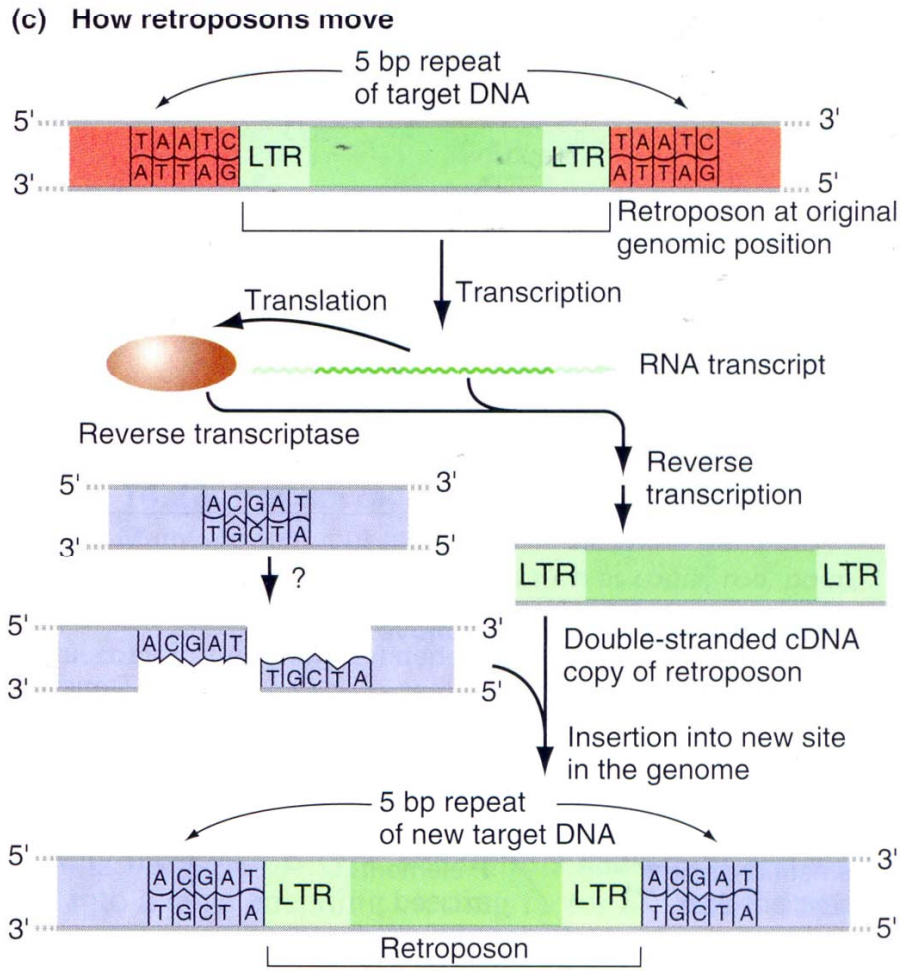

Definition Retrotransposons:
Transposons die über ein RNA-Intermediat mithilfe des Enzyms Reverse Transkriptase transponieren/translozieren.

nur bei Eukaryoten!

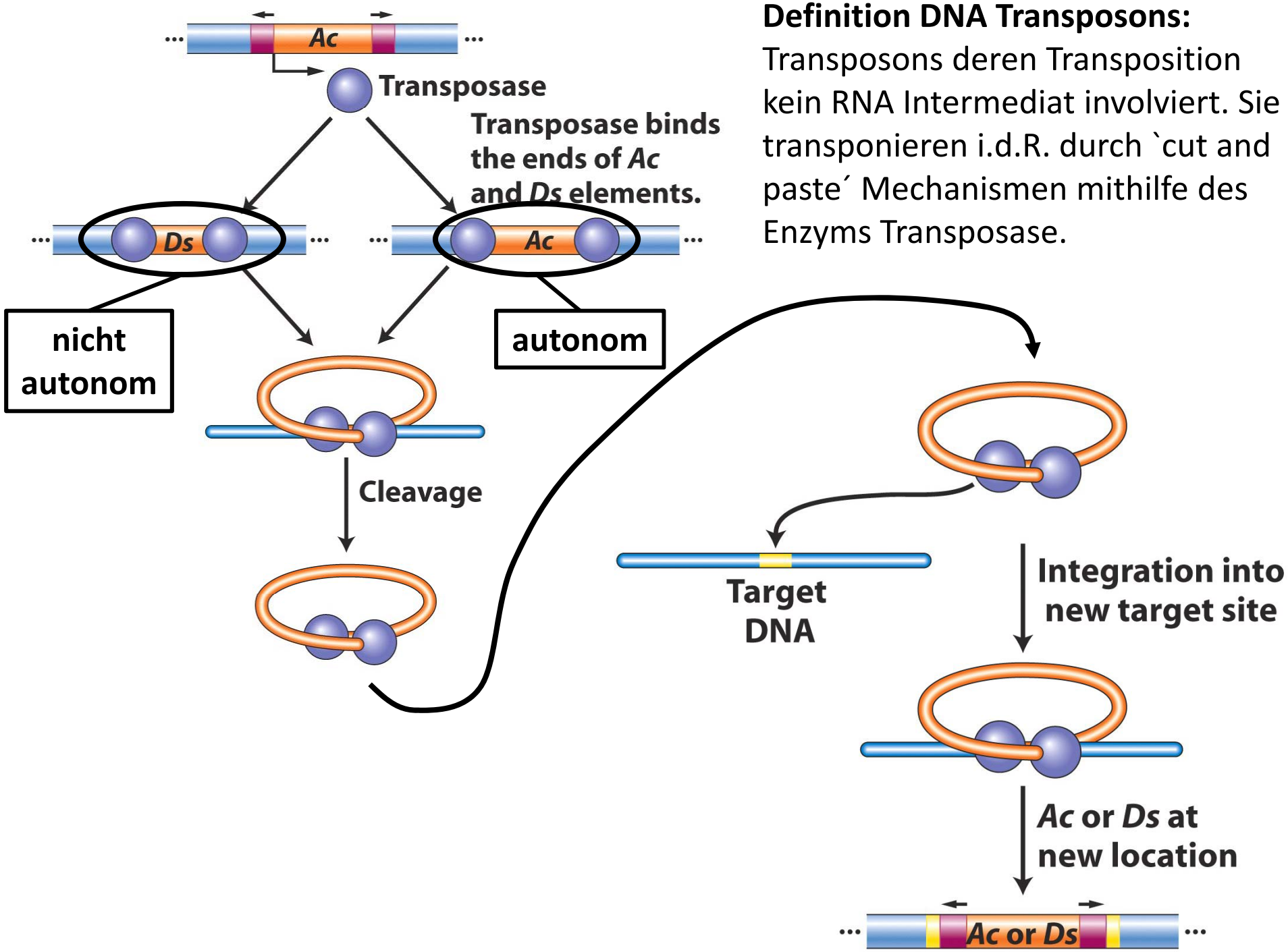

Definition DNA Transposons:
Transposons deren Transposition kein RNA Intermediat involviert. Sie transponieren i.d.R. durch `cut and paste´ Mechanismen mithilfe des Enzyms Transposase.

3. <u>Transposons:</u>

a) Definieren Sie Transposons.

b) Erklären Sie die Funktion von Transposons am Beispiel von Barbara McClintocks *Ds* Elementen in Mais.

c) Was ist der Unterschied zwischen DNA Transposons und Retrotransposons?

d)

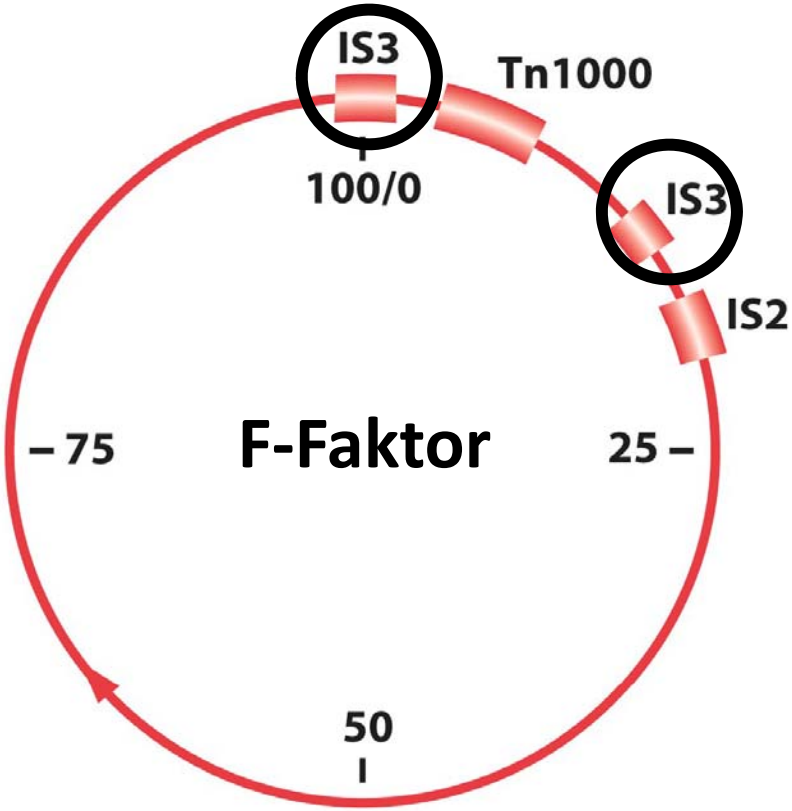

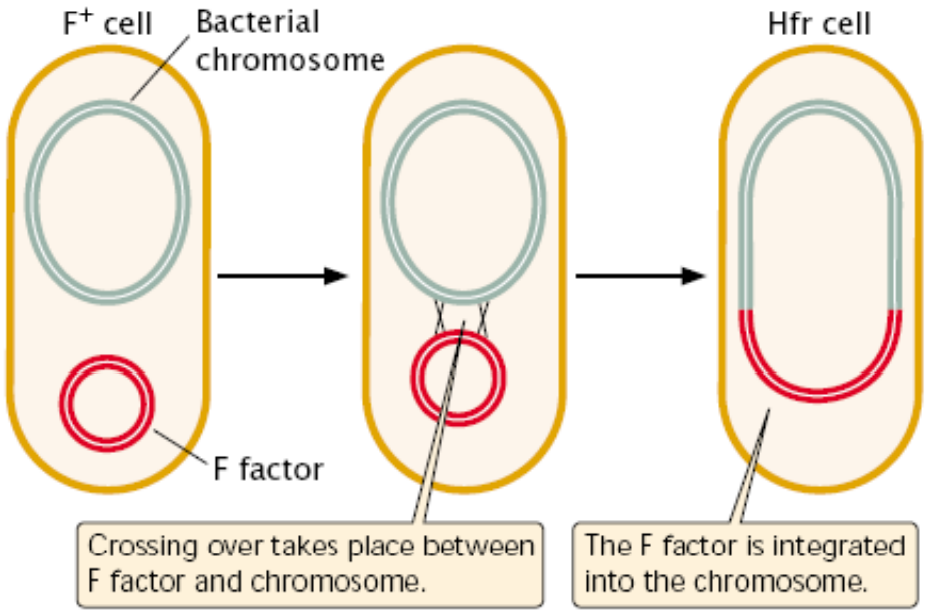

Was für eine Funktion haben ‚Insertion Sequences' (IS-Elemente) in Prokaryoten?

Definition:

IS-Elemente sind Segmente bakterieller DNA, die ihre Position auf dem Chromosom verändern können bzw. sich in ein anderes Chromosom inserieren können.

Table 13-1 Prokaryotic Insertion Elements

Insertion sequence	Normal occurrence in *E. coli*	Length (bp)
IS1	5–8 copies on chromosome	768
IS2	5 copies on chromosome; 1 copy on F	1327
IS3	5 copies on chromosome; 2 copies on F	1400
IS4	1 or 2 copies on chromosome	1400
IS5	Unknown	1250

Table 13-1 Prokaryotic Insertion Elements

Insertion sequence	Normal occurrence in *E. coli*	Length (bp)
IS1	5–8 copies on chromosome	768
IS2	5 copies on chromosome; 1 copy on F	1327
IS3	5 copies on chromosome; 2 copies on F	1400
IS4	1 or 2 copies on chromosome	1400
IS5	Unknown	1250

Funktion (u.a.) → Integration von F-Faktoren ins Bakterienchromosom

4.

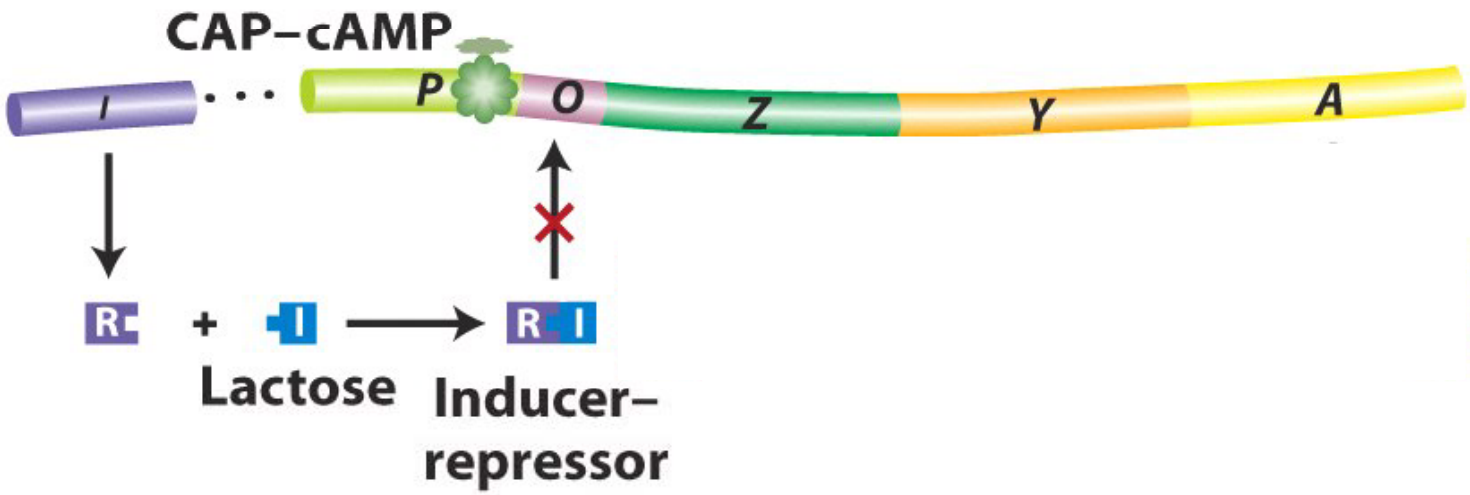

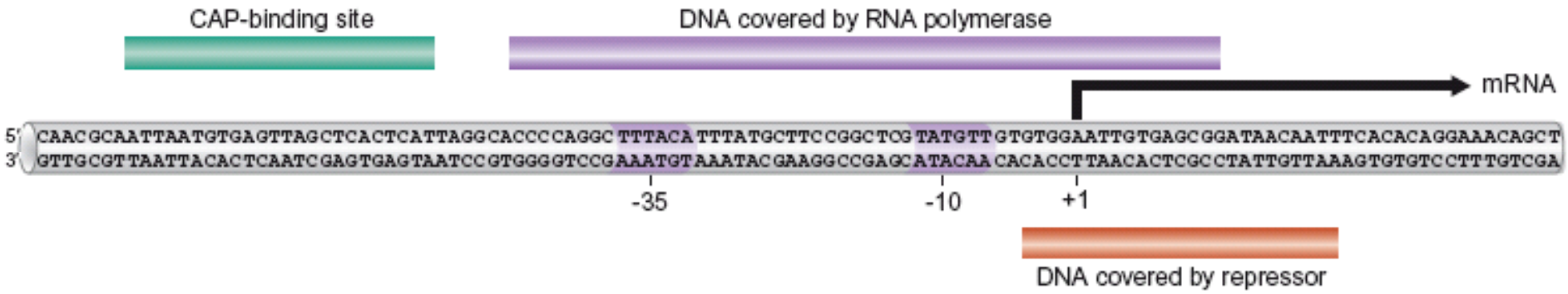

Sie analysieren die Regulation eines Operons. In diesem Zusammenhang haben Sie einen potentiellen Repressor identifiziert. Erklären Sie wie man mit Hilfe von ‚DNAse I Footprinting' die Operatorsequenz bestimmen kann. Welche Funktion hat DNAse I bei dieser Methode?

Wie kann man eine Proteinbindungsstelle auf der DNA identifizieren?

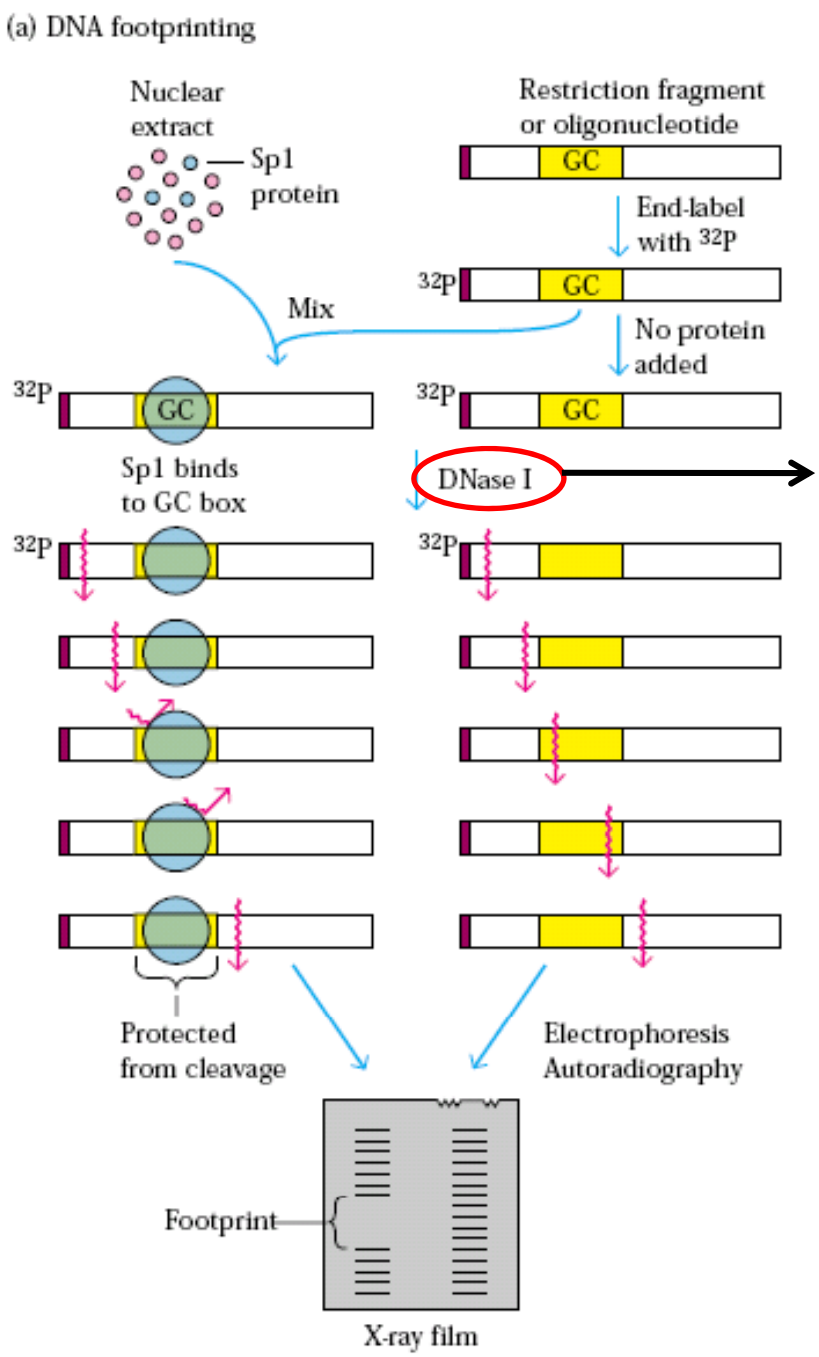

schneidet i.d.R. Phosphodiesterbdg. neben Pyrimidinnukleotiden

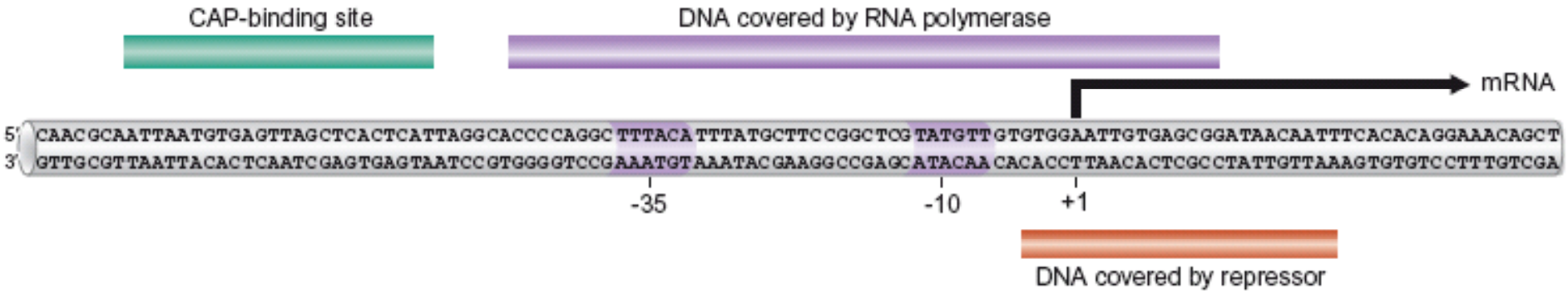

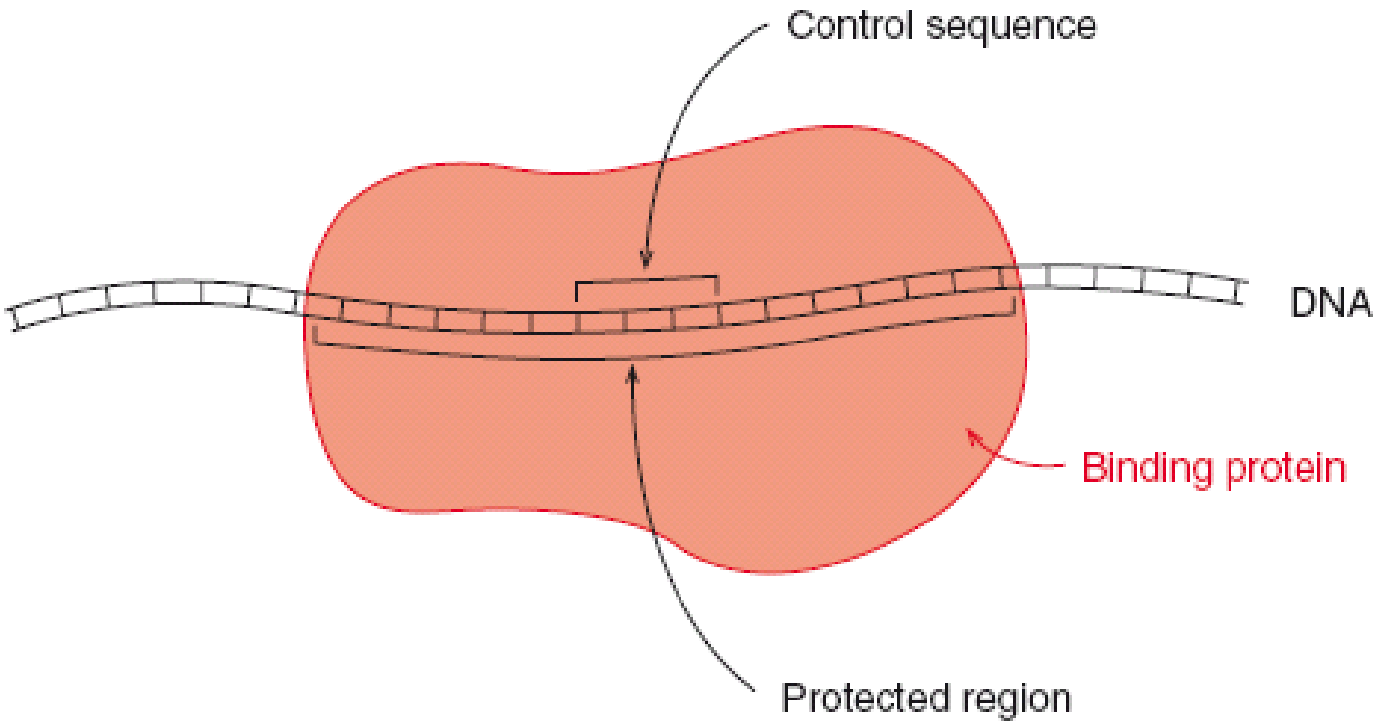

Aber: vom Protein geschützte DNA Region i.d.R. größer als Erkennungssequenz!

5. Definieren Sie den Begriff ‚Reportergen' bzw. ‚Reporterprotein'. Welche Eigenschaften sollte ein gutes Reportersystem haben? Erklären Sie den Unterschied von transkriptioneller und translationaler Fusion. Mit welcher dieser Fusionen analysieren Sie Proteine bzw. Promotoren? Welche Reporter kennen Sie?

Definition:
Ein Reportergen (-protein) ist ein Gen (Protein) mit einem relativ leicht messbaren Phänotyp, der sich deutlich von Hintergrundsignalen abhebt.

Eigenschaften:

- Hohe Sensitivität
- Geringe endogene Aktivität (Hintergrundsignal)
- Qualitative und quantitative Erfassbarkeit
- Möglichst weiter (linearer) Messbereich
- Hohe Zuverlässigkeit und Reproduzierbarkeit
- Leichte Durchführbarkeit

Nachweis erfolgt:

- radioaktiv
- mittels Resistenz
- mittels Farbreaktion
- chemi- oder biolumineszent
- fluoreszent

Transkriptionelle Fusion

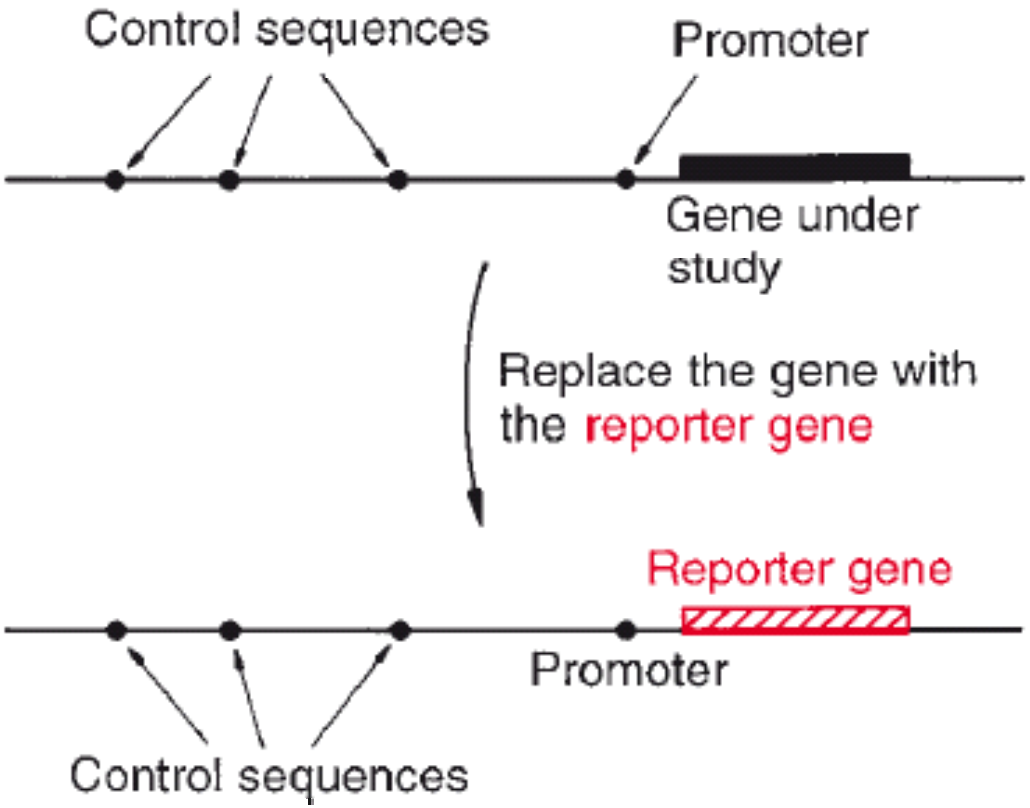

Translationelle Fusion

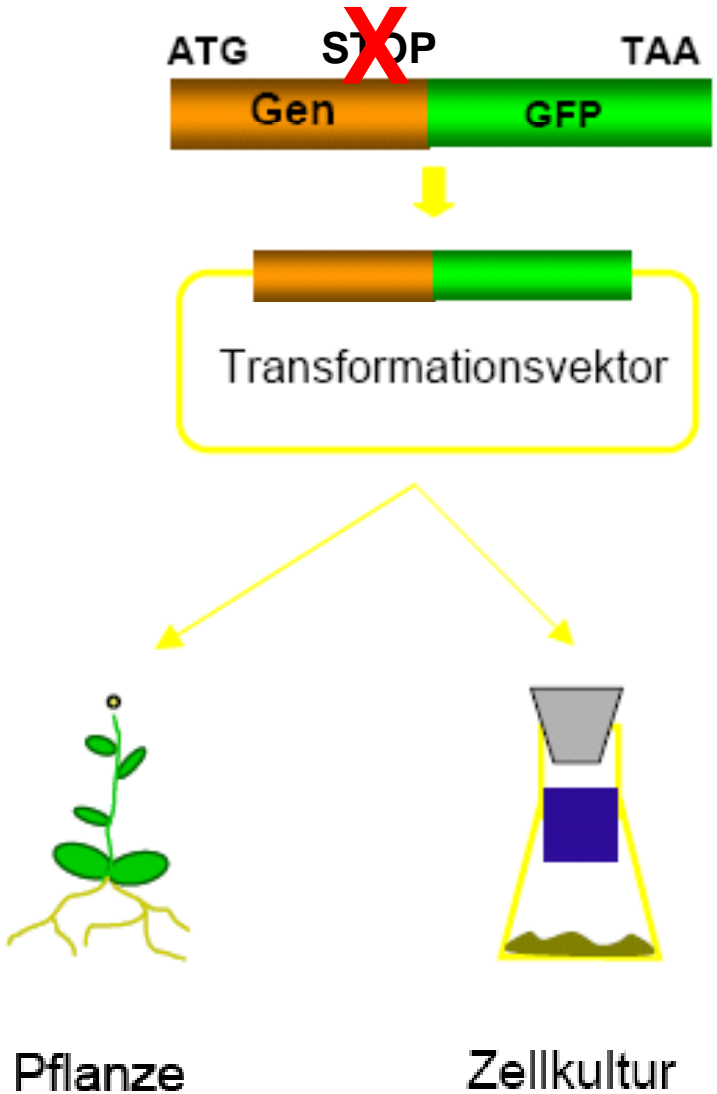

Transkriptionelle Fusion:

- dokumentiert die örtliche Aktivität des jeweiligen Promotors im analysierten Entwicklungsstadium

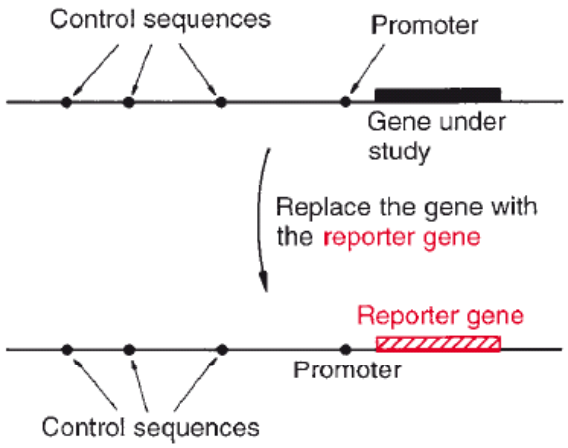

Arabidopsis thaliana

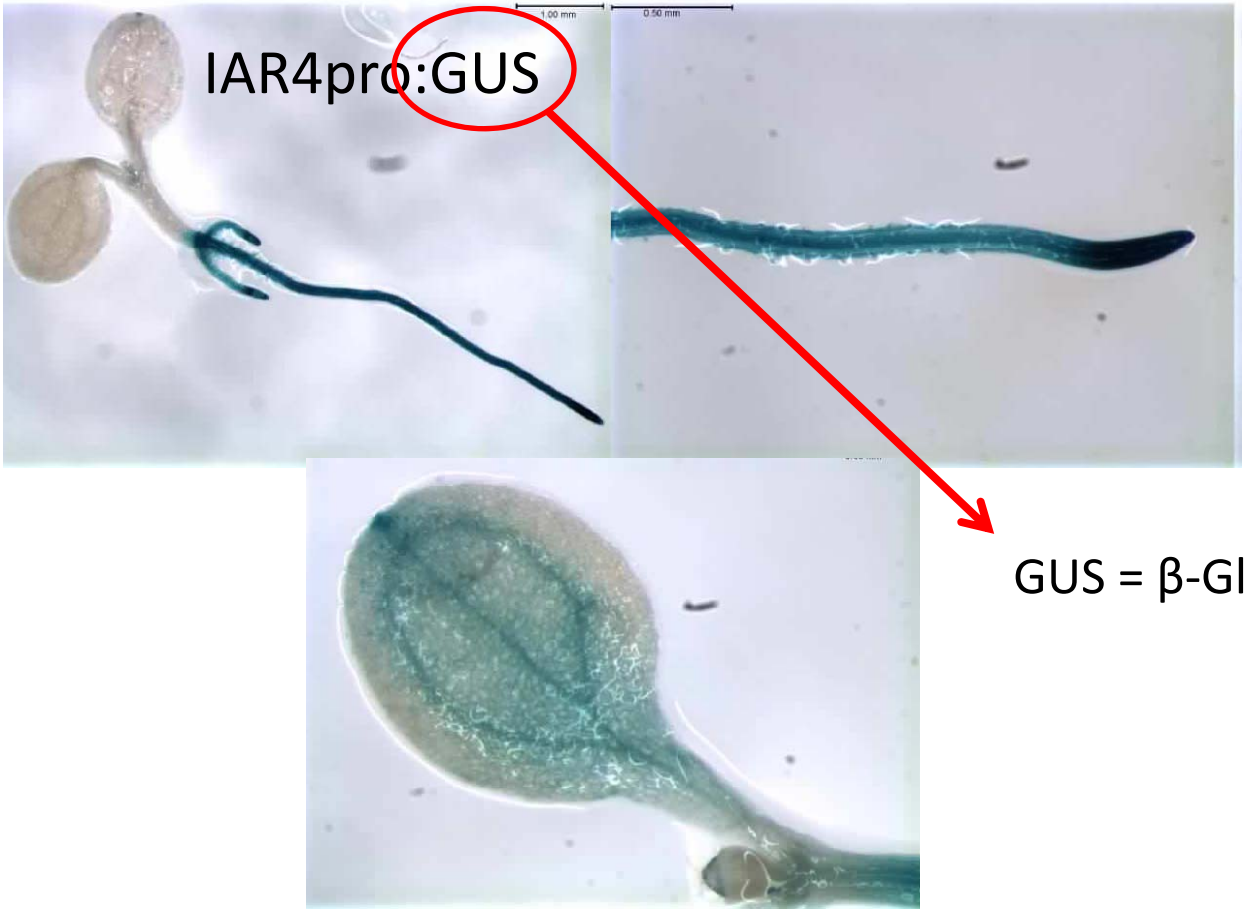

GUS = β-Glucuronidase

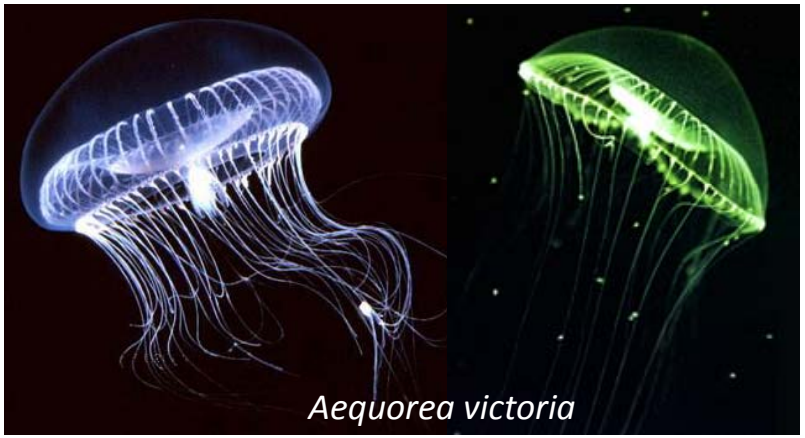

Translationelle Fusion:

- Dokumentiert die örtliche Lokalisation des jeweiligen Proteins im analysierten Entwicklungszustand

GFP = Green Fluorescent Protein

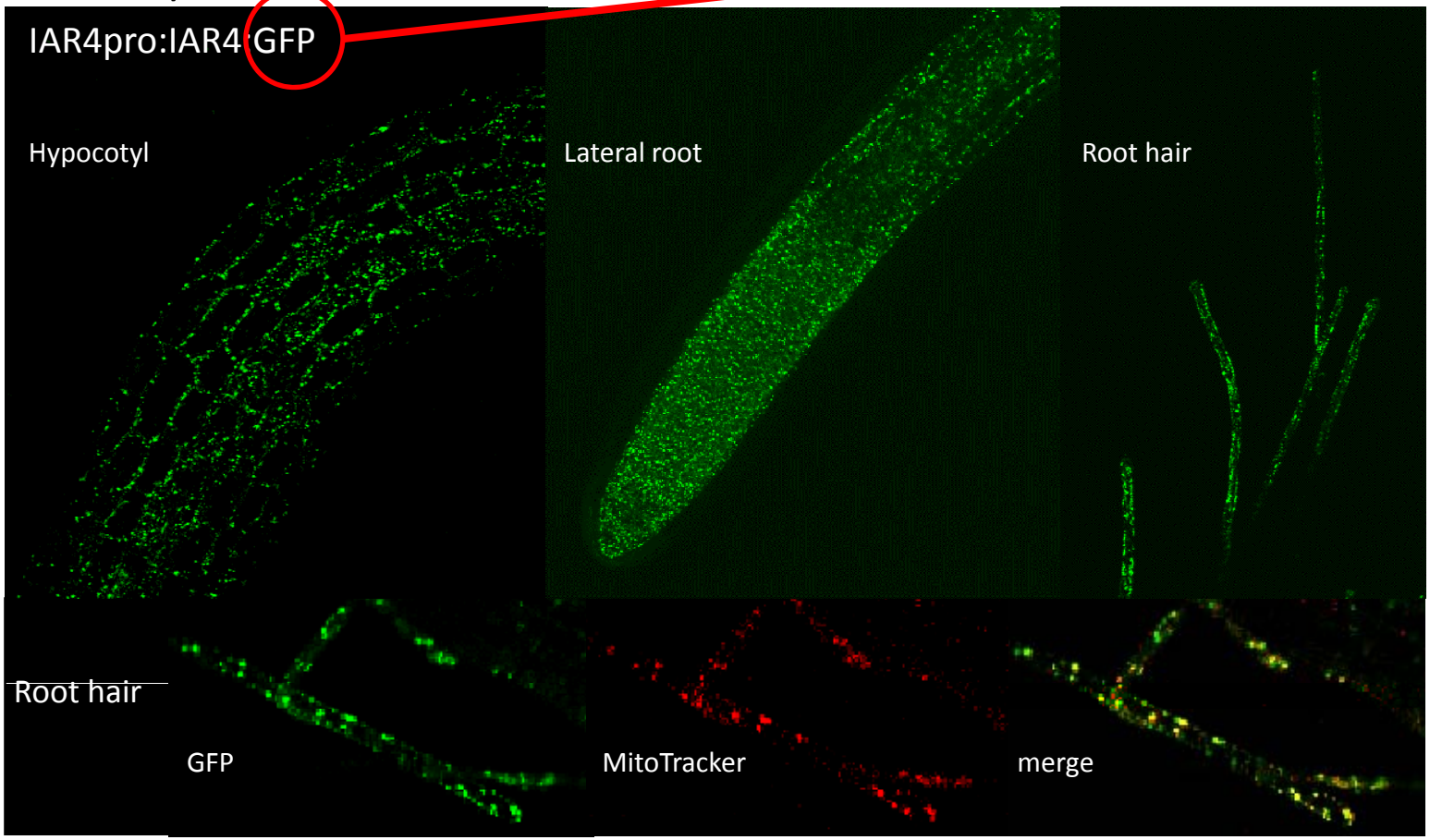

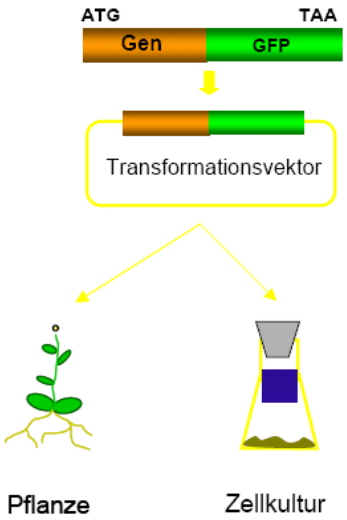

Arabidopsis thaliana

Weitere kompartimentspezifische translationelle GFP-Fusionen:

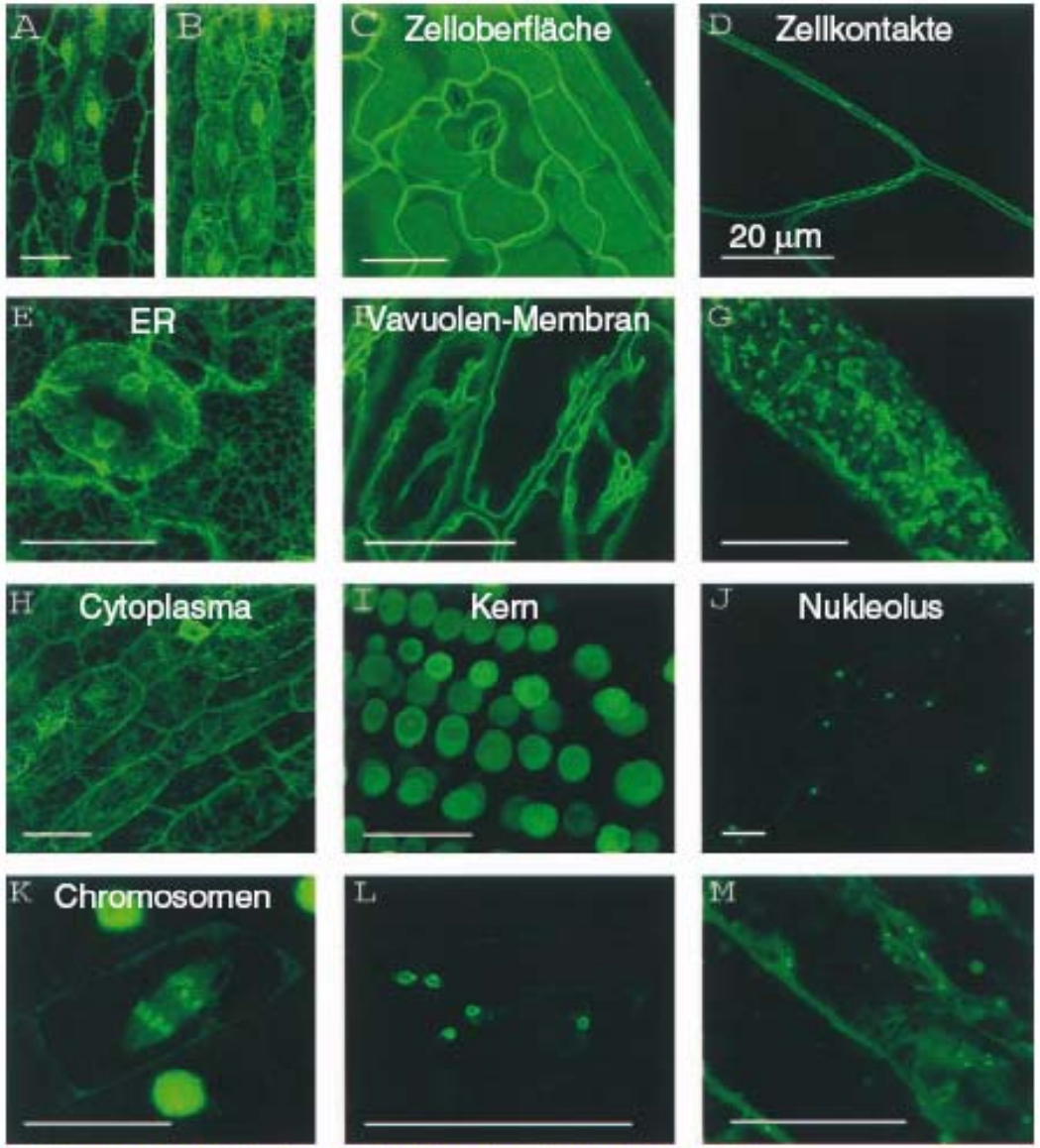

Cutler *et al.* (2000), Proc. Natl. Acad. Sci. USA 97, 3718

8 verschiedene fluoreszierende Proteine in Bakterien:

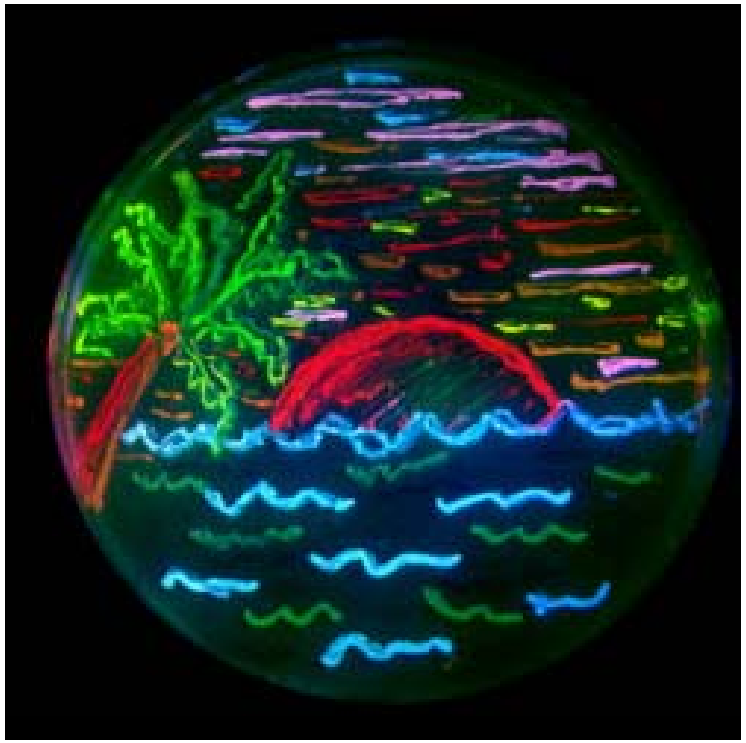

Nathan Shaner, Paul Steinbach, Roger Tsien (2006)